Michael Buhlmann

Mathematikaufgaben
> Geometrie/Trigonometrie
> Strecke im Quadrat

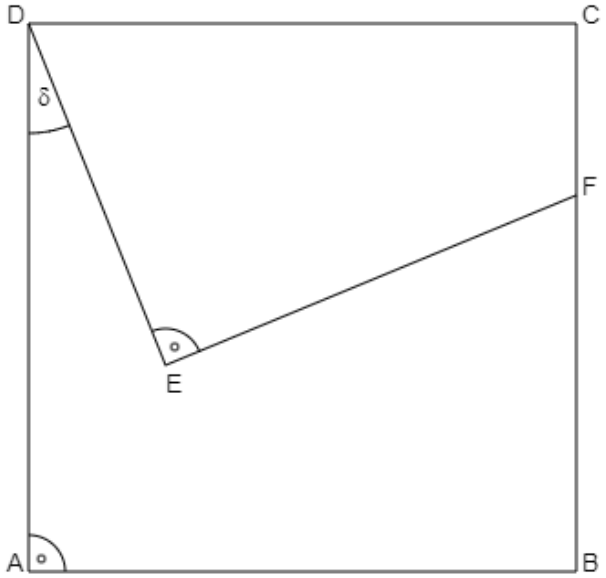

Aufgabe: Das Quadrat ABCD hat einen Umfang von 32 cm. Im Quadrat ist die Strecke $\overline{DE}$ = 5,4 cm, der Winkel δ = 21,8°. Berechne die Länge der Strecke $\overline{AF}$.

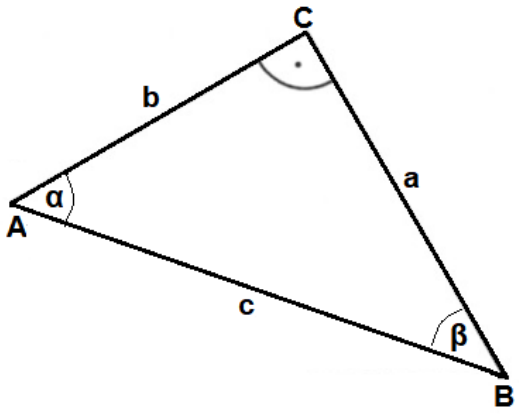

Lösung: I. In einem rechtwinkligen Dreieck ΔABC mit den Seiten a, b, c und den Winkeln α, β, γ bei γ = 90° heißen a und b Katheten, c Hypotenuse. Die Kathete, die gegenüber einem Winkel α oder β liegt, heißt Gegenkathete (bei Winkel α Seite a, bei Winkel β Seite b), die Kathete, die an einem Winkel α oder β liegt, heißt Ankathete (bei Winkel α Seite b, bei Winkel β Seite a). Dann gelten der Satz des Pythagoras:

$$c^2 = a^2 + b^2 \Rightarrow c = \sqrt{a^2 + b^2} \text{ (Hypotenuse)}$$
$$a^2 = c^2 - b^2 \Rightarrow a = \sqrt{c^2 - b^2} \text{ (Kathete)}$$
$$b^2 = c^2 - a^2 \Rightarrow b = \sqrt{c^2 - a^2} \text{ (Kathete)}$$

und die trigonometrischen Beziehungen (Sinus, Kosinus, Tangens):

$$\sin\alpha = \frac{a}{c} = \frac{Gegenkathete}{Hypotenuse},\ \cos\alpha = \frac{b}{c} = \frac{Ankathete}{Hypotenuse},\ \tan\alpha = \frac{a}{b} = \frac{Gegenkathete}{Ankathete} \text{ (Winkel α)}$$
$$\sin\beta = \frac{b}{c} = \frac{Gegenkathete}{Hypotenuse},\ \cos\beta = \frac{a}{c} = \frac{Ankathete}{Hypotenuse},\ \tan\beta = \frac{b}{a} = \frac{Gegenkathete}{Ankathete} \text{ (Winkel β)}$$
$$\sin\alpha = \cos\beta,\ \cos\alpha = \sin\beta,\ \tan\alpha = \frac{1}{\tan\beta},\ \tan\beta = \frac{1}{\tan\alpha}.$$

Mit den Dreieckswinkeln α, β und γ = 90° gelten noch die Beziehungen:

α + β = 90°, α = 90° – β, β = 90° – α.

Mit den Seiten a, b, c des Dreiecks errechnet sich dessen Umfang:

$$u = a + b + c.$$

Mit den Katheten a, b ermittelt sich der Flächeninhalt der Dreiecksfläche:

$$A = \frac{1}{2}ab\,.$$

II.

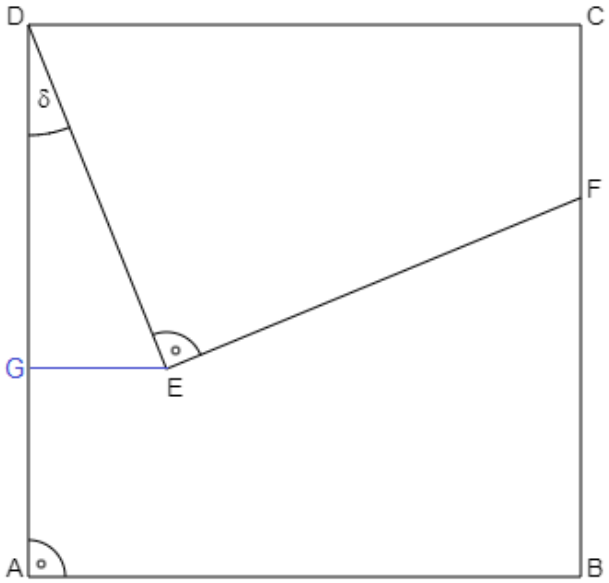

Wir betrachten zunächst im Quadrat das Dreieck ΔDGE mit rechtem Winkel an der Ecke G. Mit dem Winkel δ = 21,8° und der Hypotenuse $\overline{DE}$ = 5,4 cm ergeben sich die Dreieckseiten $\overline{DG}$ und $\overline{EG}$ wie folgt:

$$\sin\delta = \frac{\overline{EG}}{\overline{DE}} \Rightarrow \sin 21{,}8° = \frac{\overline{EG}}{5{,}4} \Rightarrow \overline{EG} = 5{,}4 \cdot \sin 21{,}8° = 2 \text{ cm}$$

$$\cos\delta = \frac{\overline{DG}}{\overline{DE}} \Rightarrow \cos 21{,}8° = \frac{\overline{DG}}{5{,}4} \Rightarrow \overline{DG} = 5{,}4 \cdot \cos 21{,}8° = 5 \text{ cm.}$$

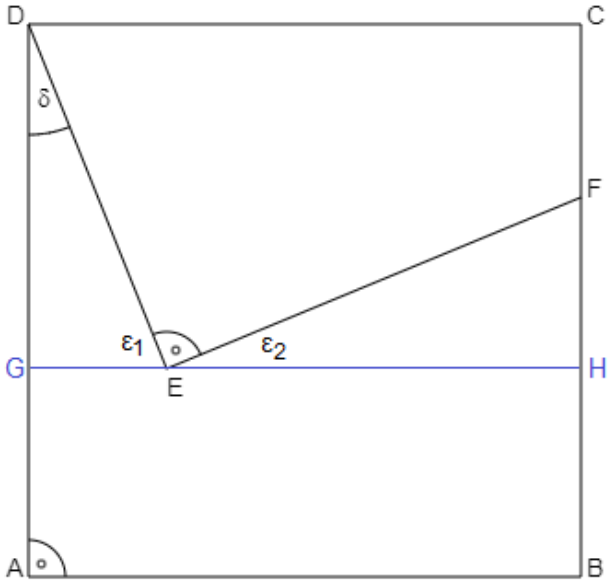

III. Im rechtwinkligen Dreieck ΔEHF ist der Winkel ε_2 = δ = 21,8° wegen: ε_1 = 90° – δ = 90° – 21,8° = 68,2° und ε_2 = 180° – 90° – ε_1 = 90° – 68,2° = 21,8°. Da das Quadrat einen Umfang von 32 cm = $4 \cdot \overline{AB}$ besitzt, ist eine Quadratseite $\overline{AB}$ = 8 cm lang. Die Kathete $\overline{EH}$ im Dreieck ΔEHF hat somit die Länge:

$\overline{EH} = \overline{AB} - \overline{EG}$ = 8 – 2 = 6 cm.

Die Länge der Gegenkathete $\overline{FH}$ zum Winkel ε_2 = 21,8° errechnet sich nun mit dem Tangens als:

$\tan \varepsilon_2 = \frac{\overline{FH}}{\overline{EH}} \Rightarrow \tan 21{,}8° = \frac{\overline{FH}}{6} \Rightarrow \overline{FH} = 6 \cdot \tan 21{,}8° = 2{,}4$ cm.

IV.

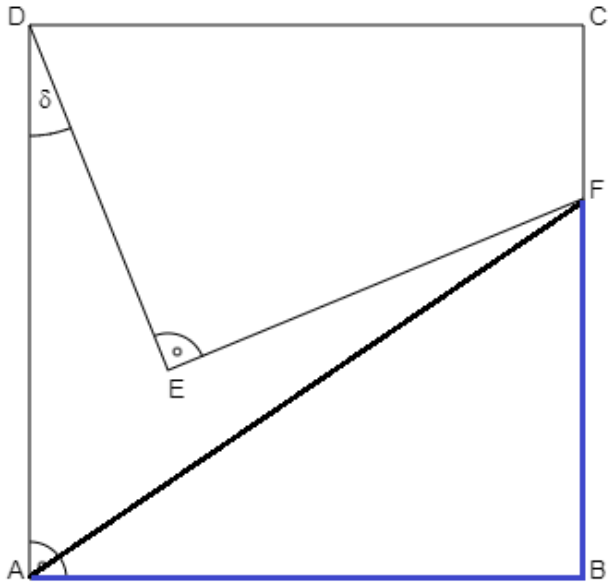

Wir betrachten nun die gesuchte <u>Länge</u> $\overline{AF}$ im rechtwinkligen Dreieck ΔABF. Es ist zunächst:

$\overline{BH} = \overline{AG} = \overline{AD} - \overline{DG}$ = 8 – 5 = 3 cm.

Weiter ist:

$\overline{BF} = \overline{BH} + \overline{FH}$ = 3 + 2,4 = 5,4 cm.

Nach dem Satz des Pythagoras ist:

$\overline{AF}^2 = \overline{AB}^2 + \overline{BF}^2 = 8^2 + 5{,}4^2 = 93{,}16 \Rightarrow \overline{AF} = \sqrt{93{,}16}$ = 9,65 ≈ 9,7 cm.

Der gesuchte Länge beträgt:

$\overline{AF}$ = 9,7 cm.

www.michael-buhlmann.de / 02.2019 / Aufgabe 775